Mis primeras matemáticas

Diseñó y elaboró Diana Monterrubio

Graficando

No pertenece

Agregar

Quitar

Problemas

1. Observa los dibujos, cuenta y gráfica

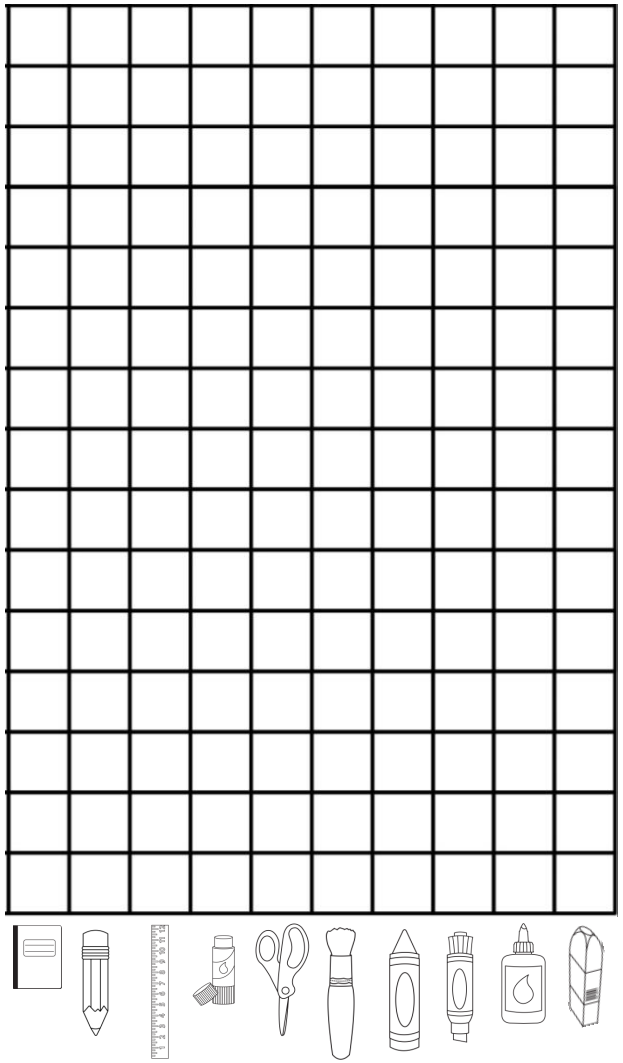

Graficando

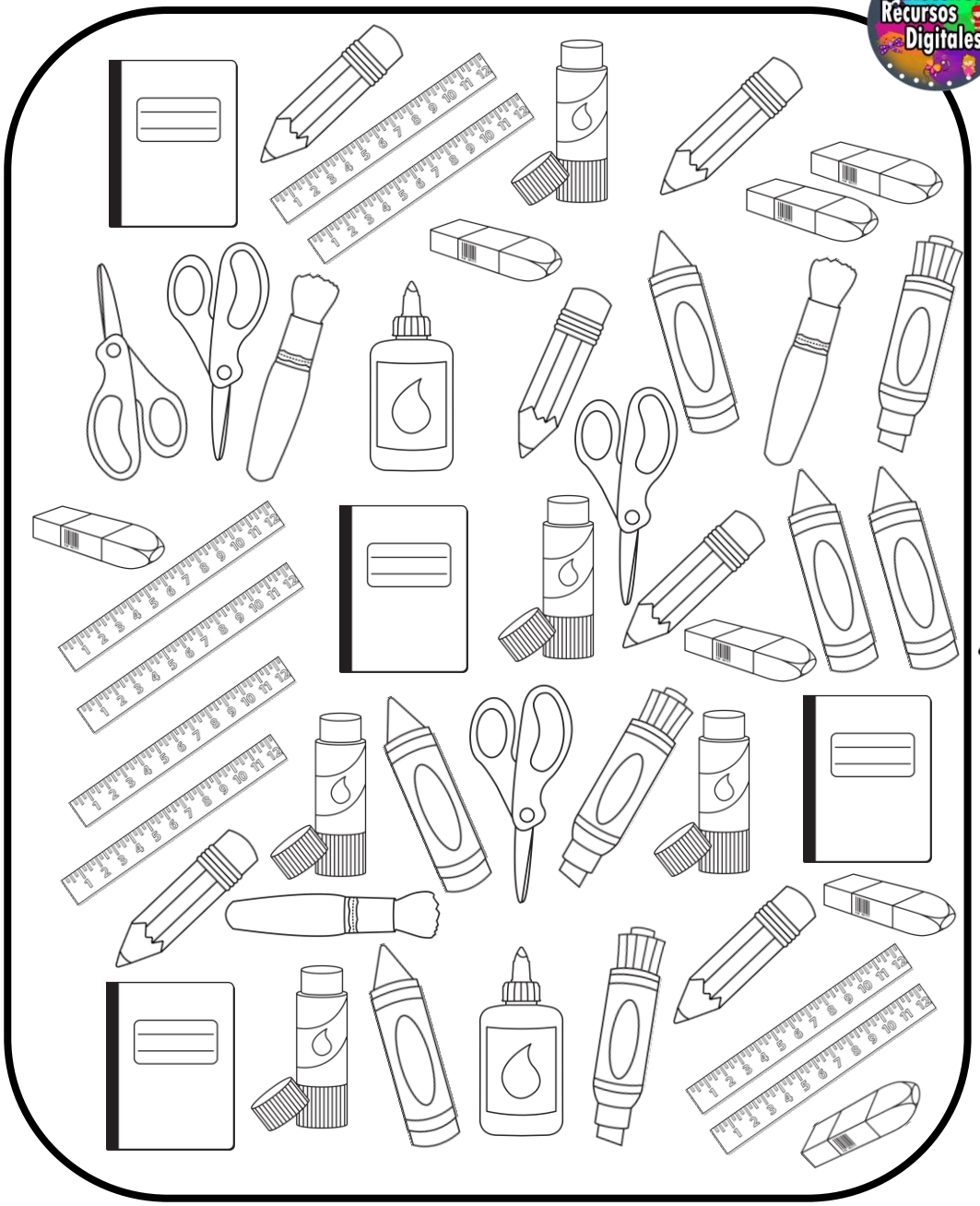

Nuestros Recursos Digitales

Diseñó y elaboró Diana Monterrubio

1. Observa los dibujos, cuenta y gráfica

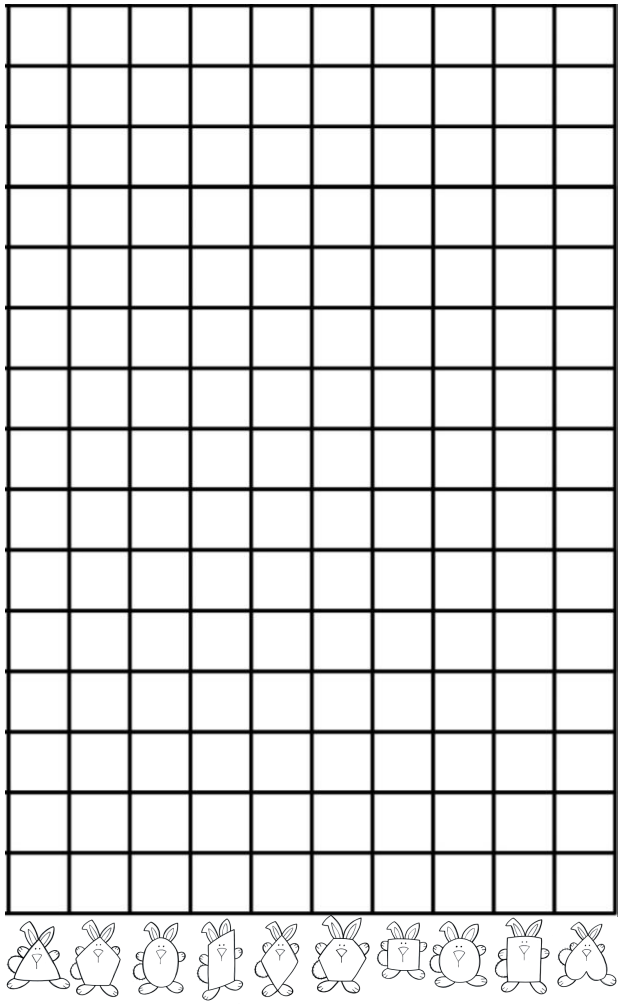

Graficando

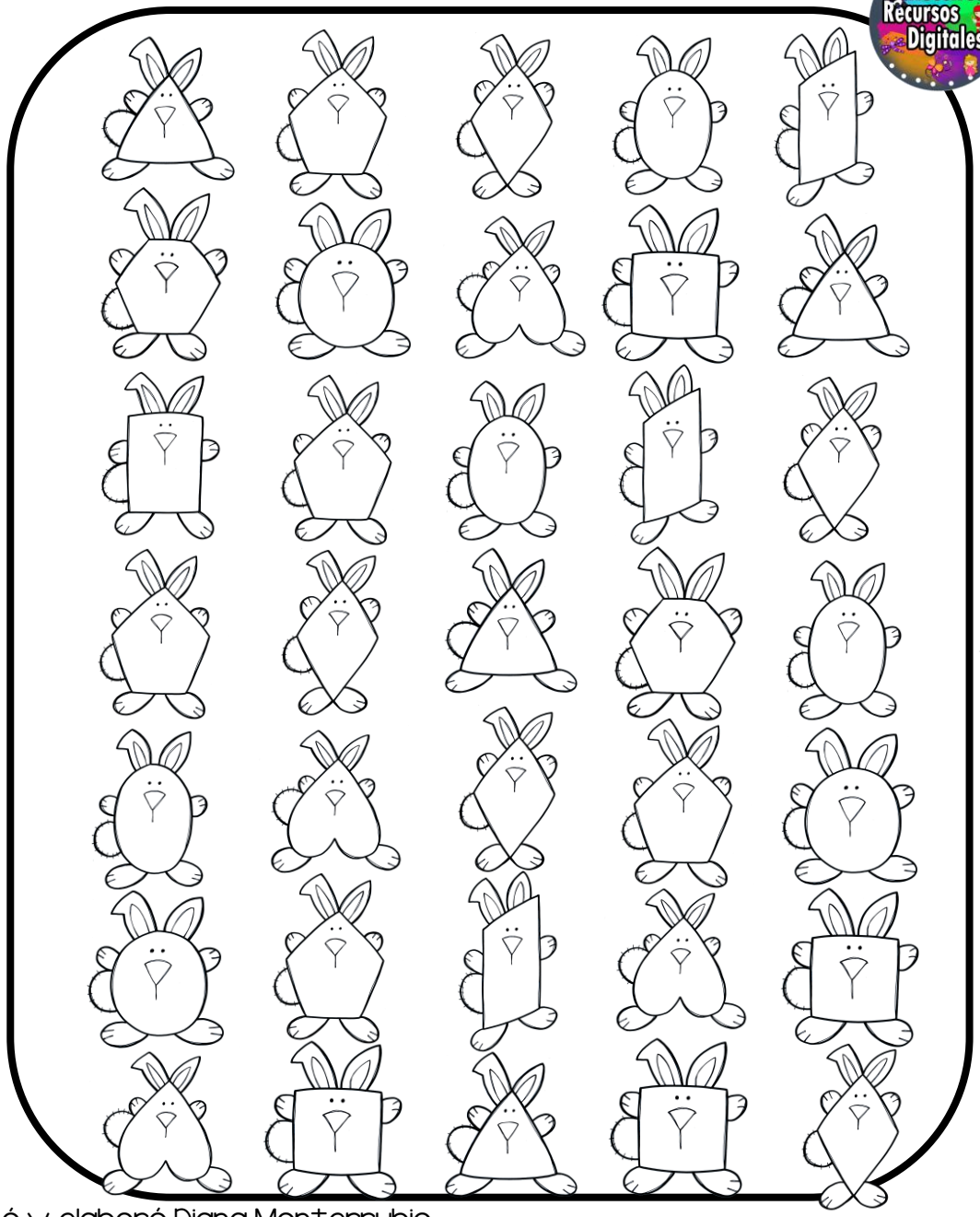

Nuestros Recursos Digitales

Diseñó y elaboró Diana Monterrubio

1. Observa los dibujos, cuenta y gráfica

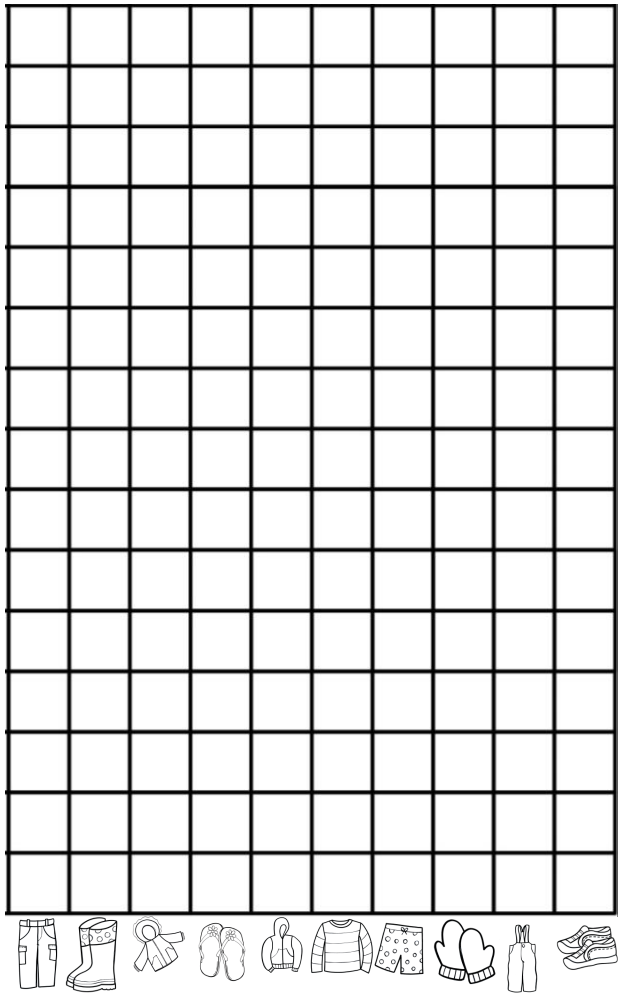

Graficando

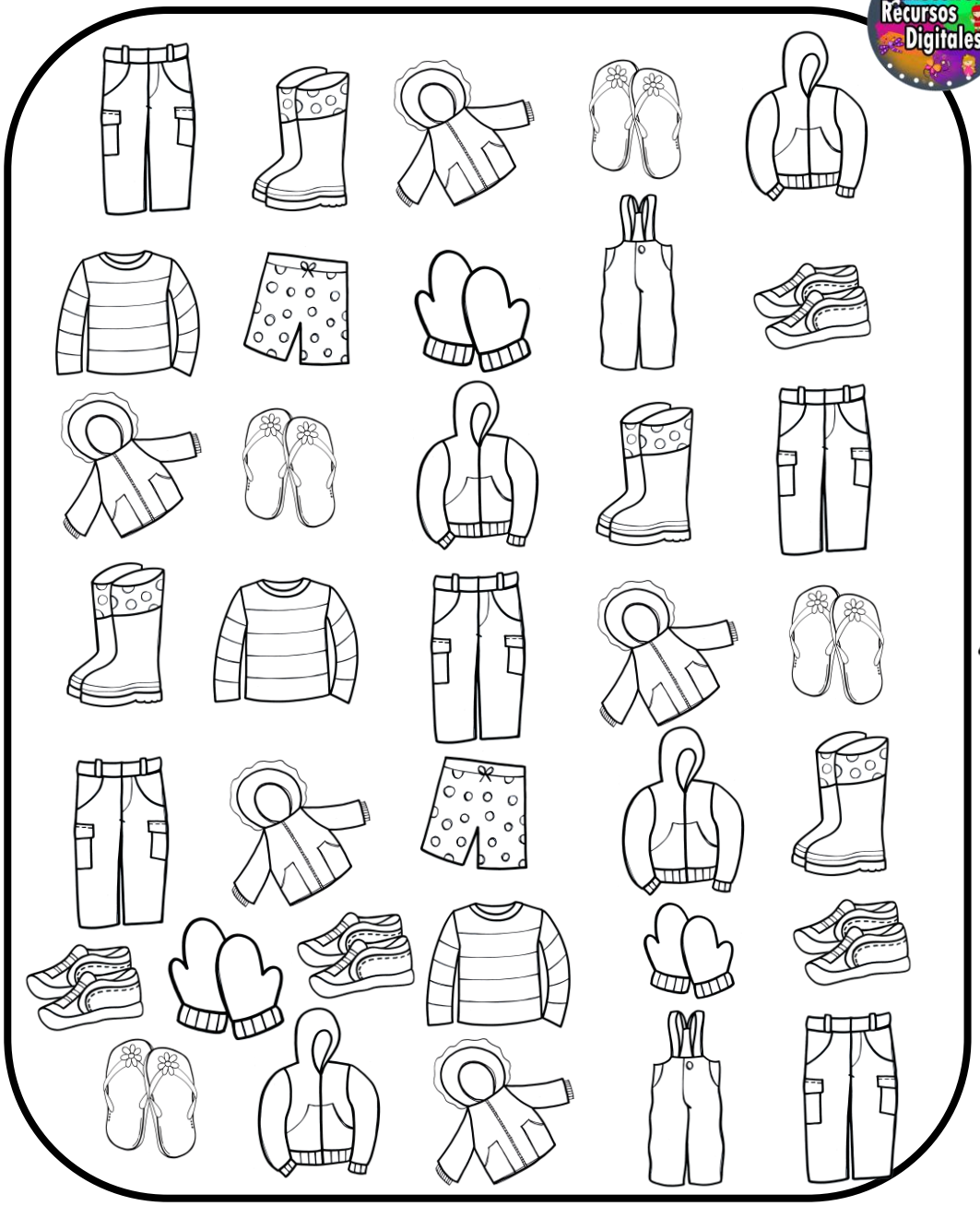

Nuestros Recursos Digitales

Diseñó y elaboró Diana Monterrubio

1. Observa los dibujos, cuenta y gráfica

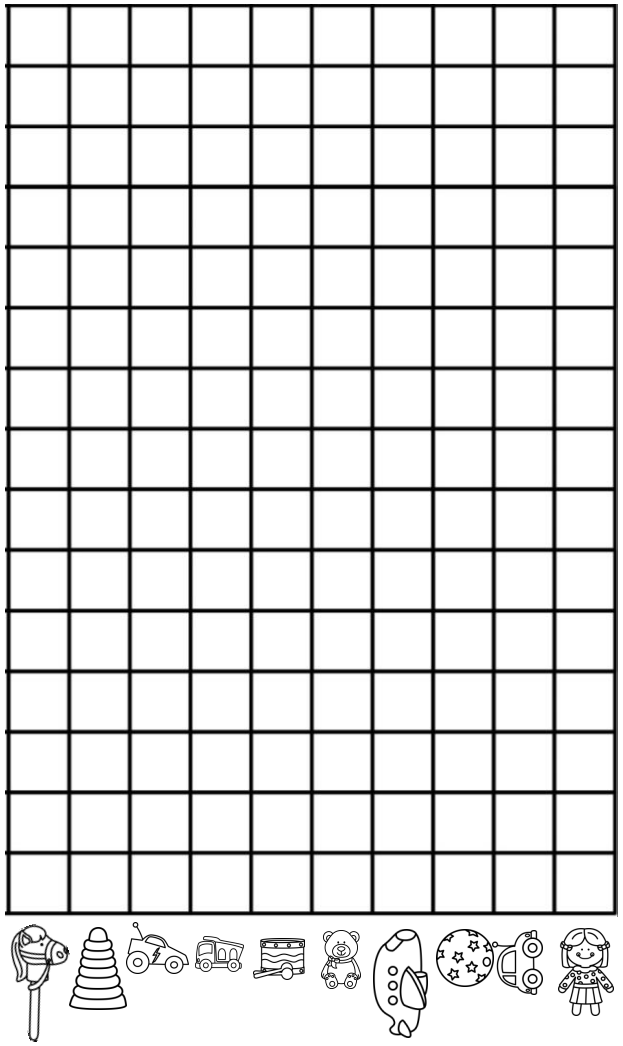

Graficando

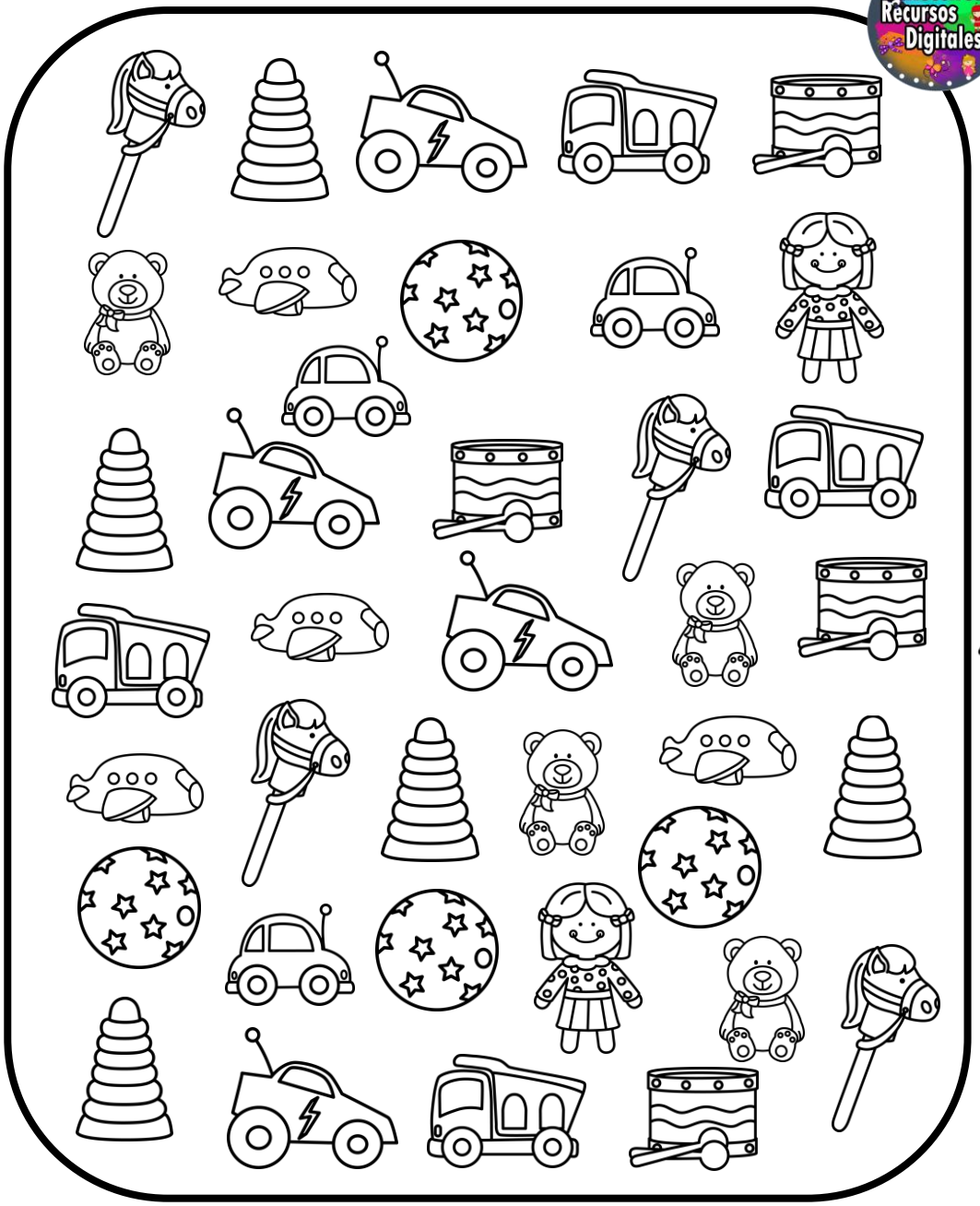

Nuestros Recursos Digitales

Diseñó y elaboró Diana Monterrubio

1. Observa los dibujos, cuenta y gráfica

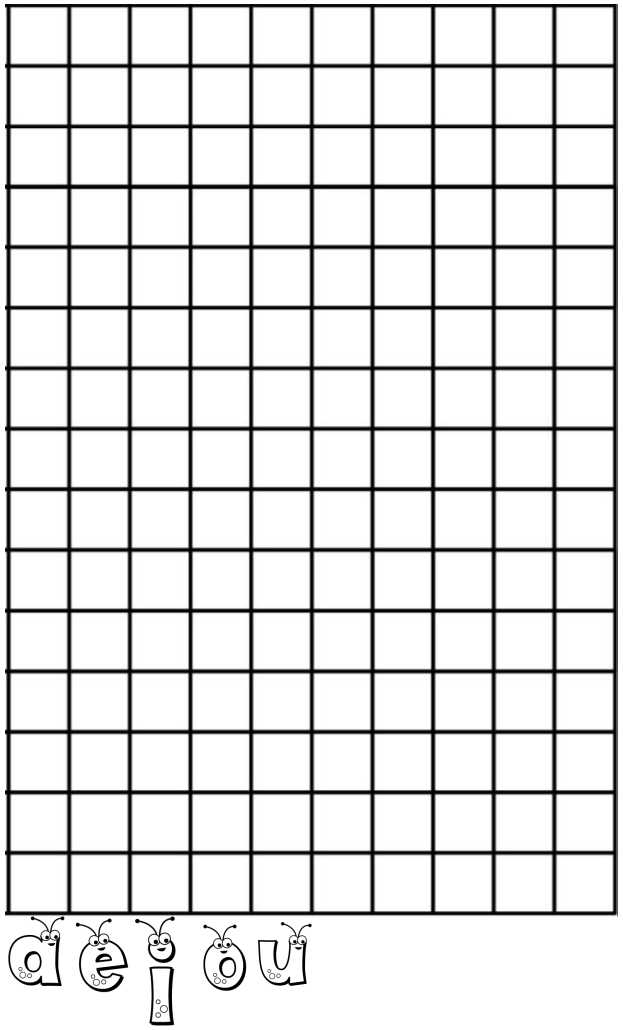

Graficando

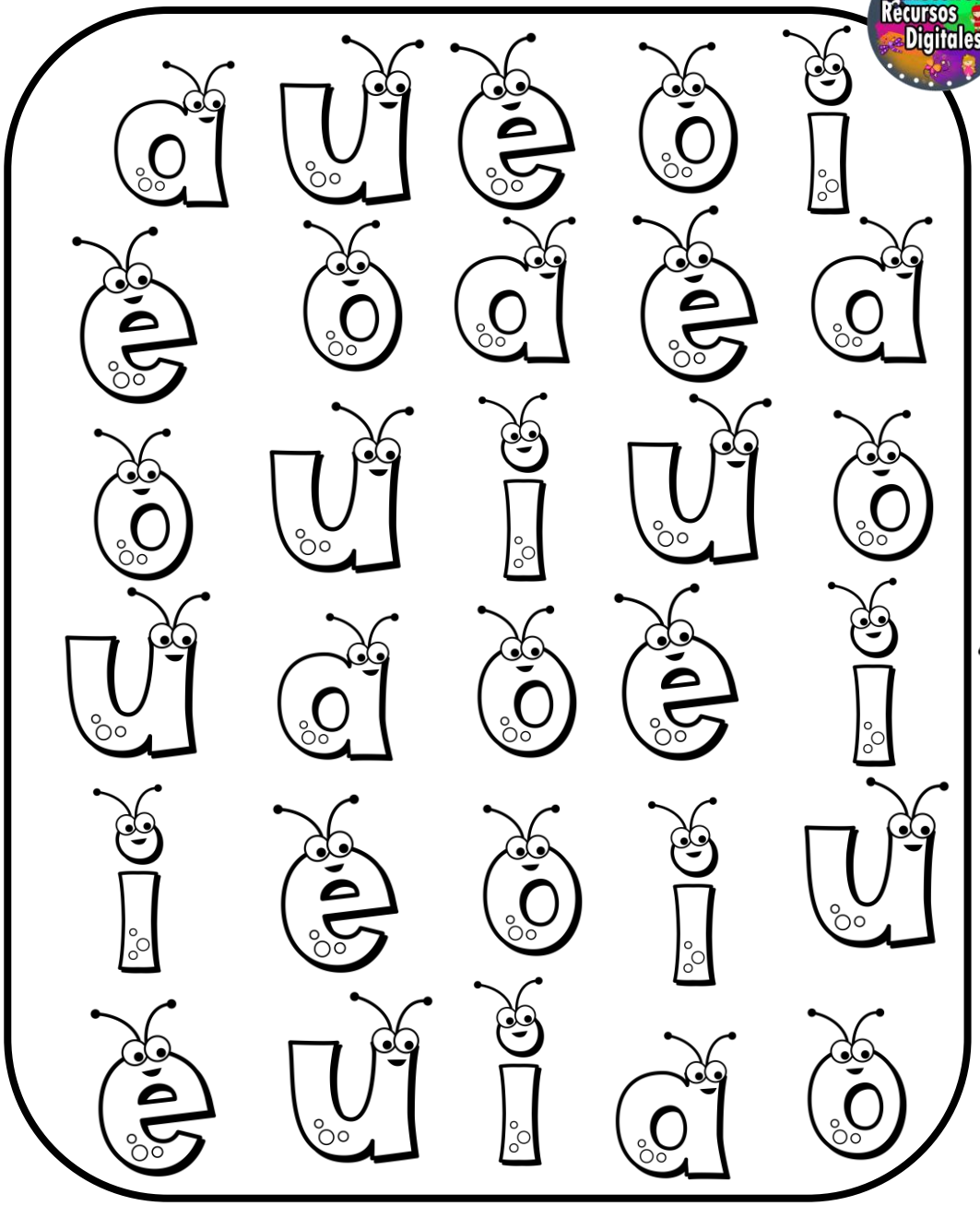

Nuestros Recursos Digitales

Diseñó y elaboró Diana Monterrubio

2.

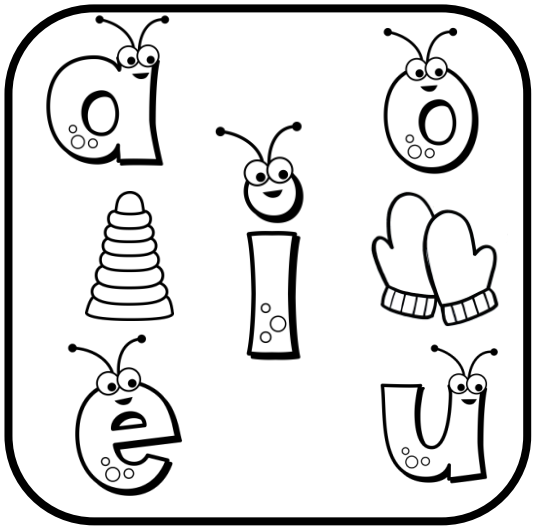

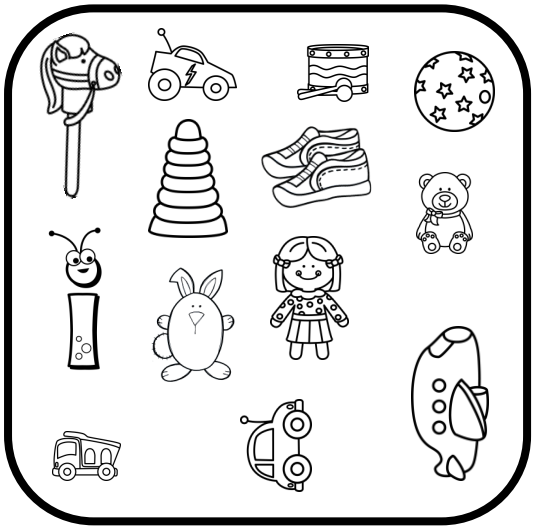

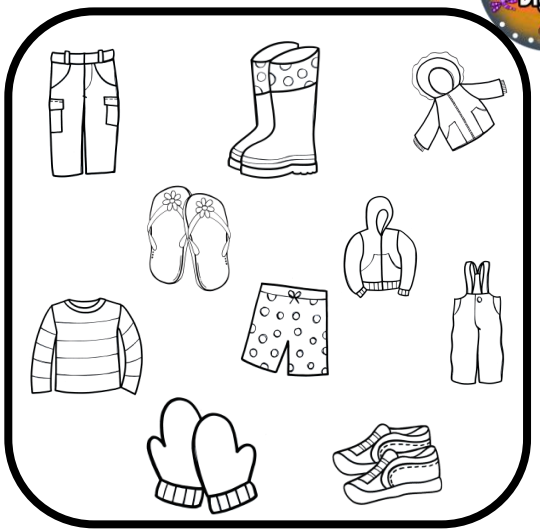

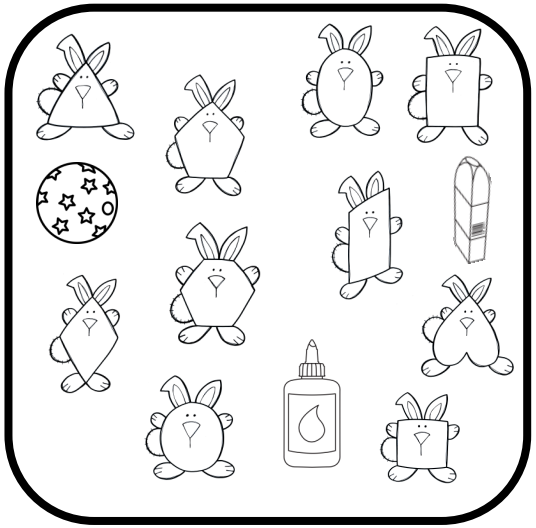

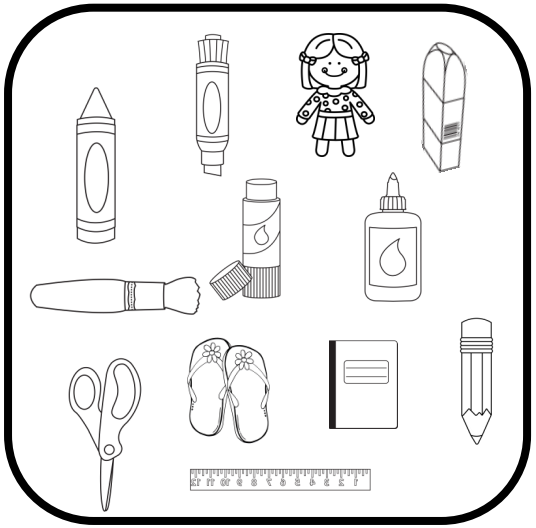

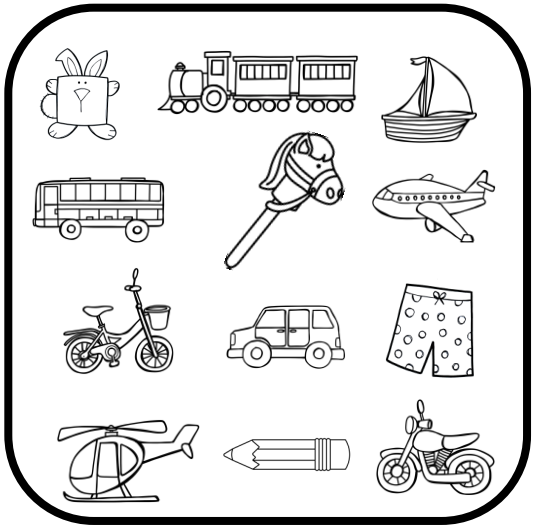

Observa cada recuadro y tacha los elementos que no pertenecen al conjunto

No pertenece

Diseñó y elaboró Diana Monterrubio

3. Dibuja la cantidad de elementos que faltan para completar la cantidad indicada

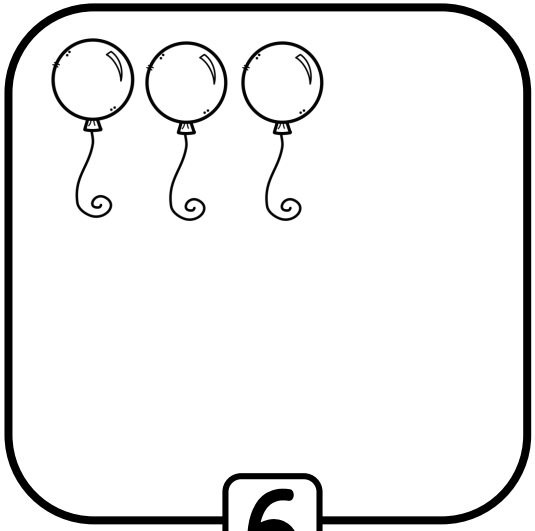

6

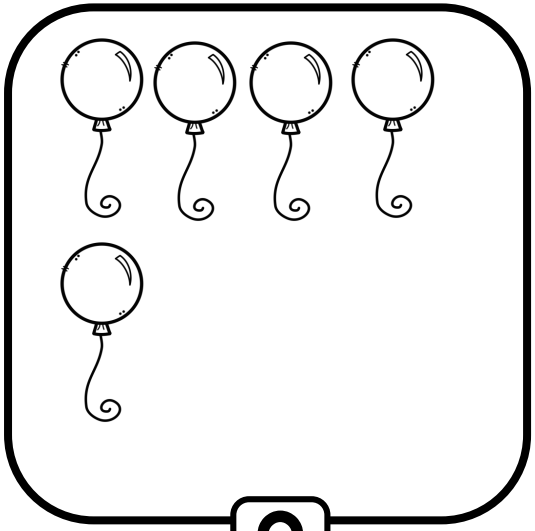

8

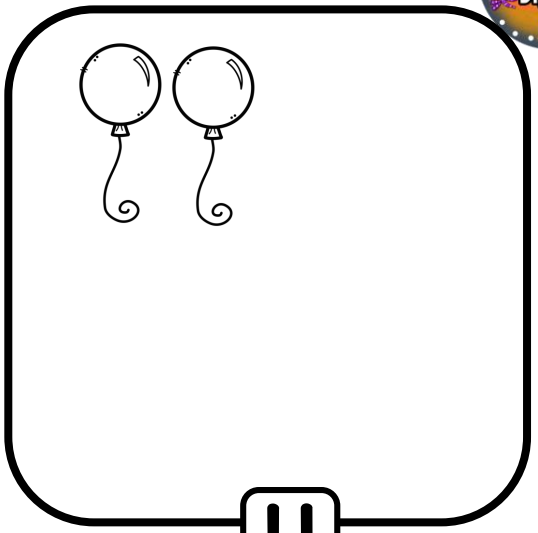

4

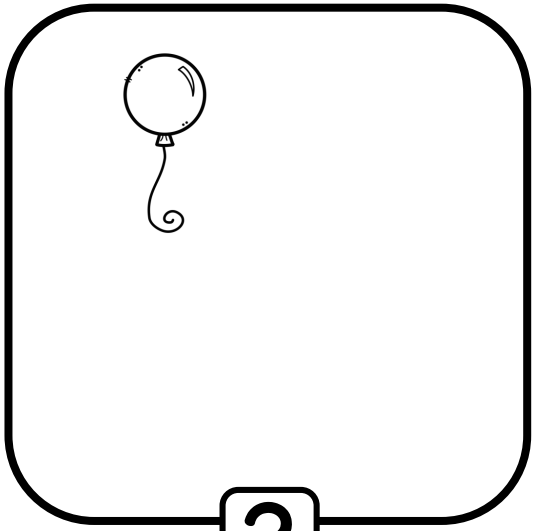

3

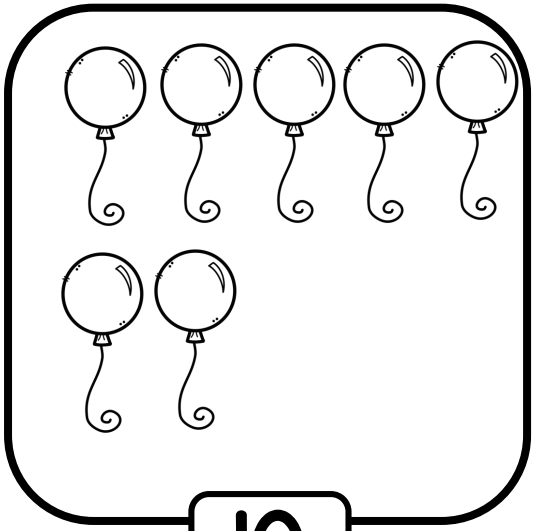

10

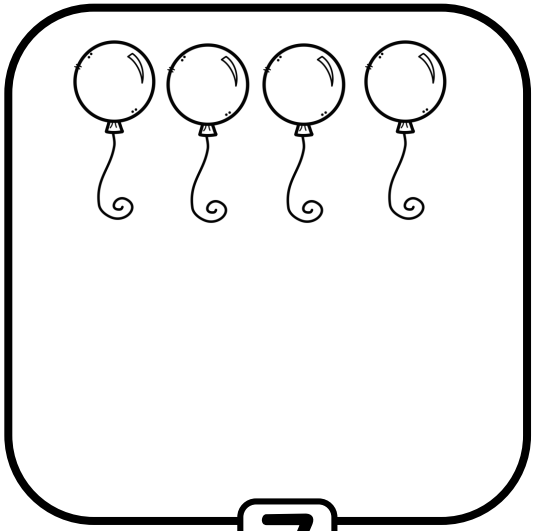

7

Agregar

Nuestros Recursos Digitales

Diseñó y elaboró Diana Montenrubio

4 . Tacha la cantidad de elementos que sobran para representar la cantidad indicada

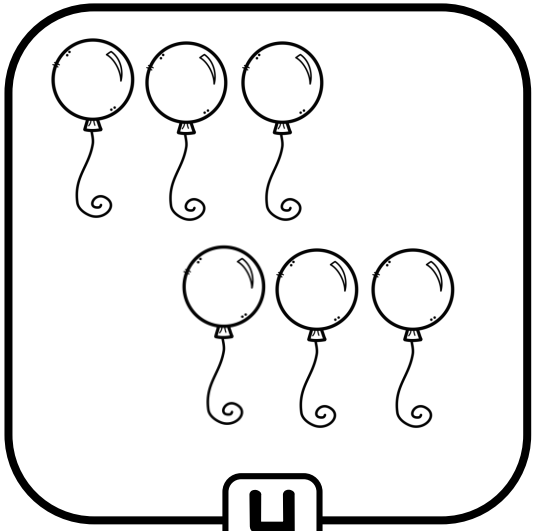

4

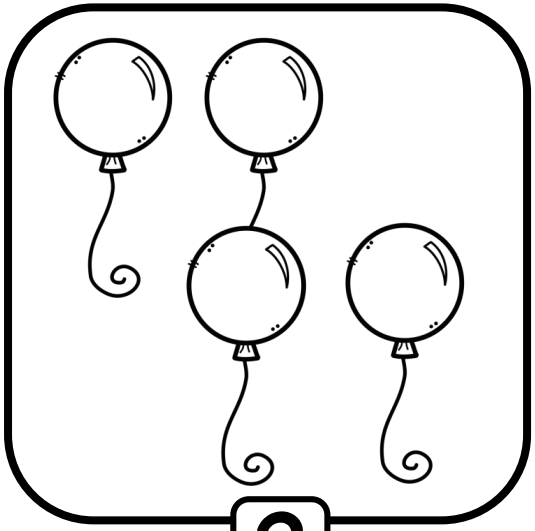

2

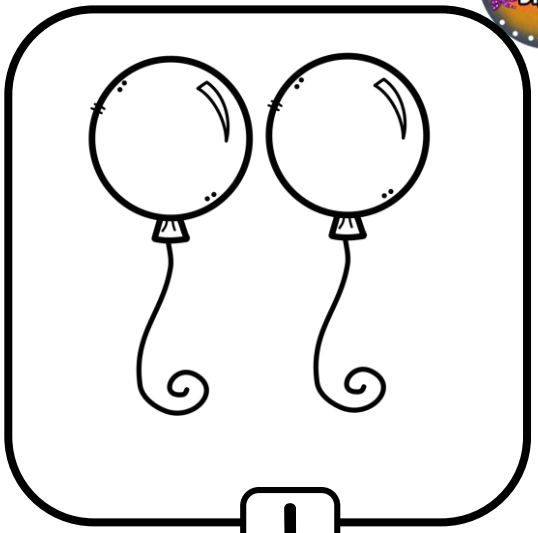

1

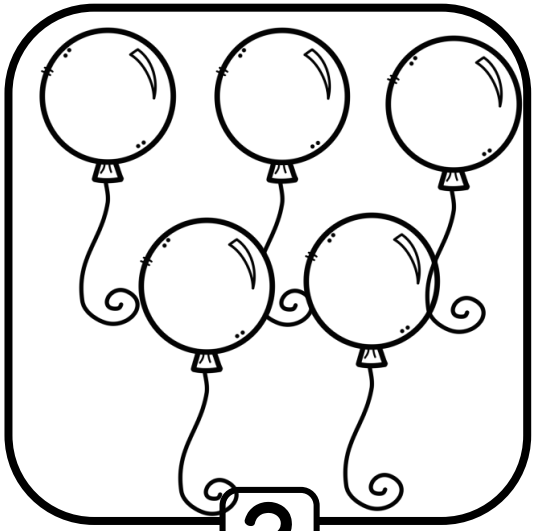

3

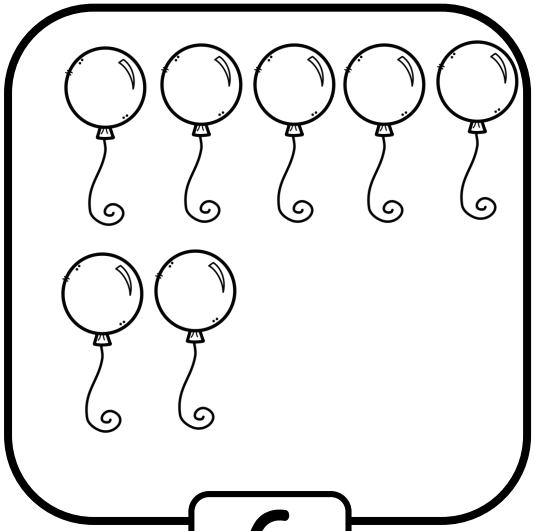

6

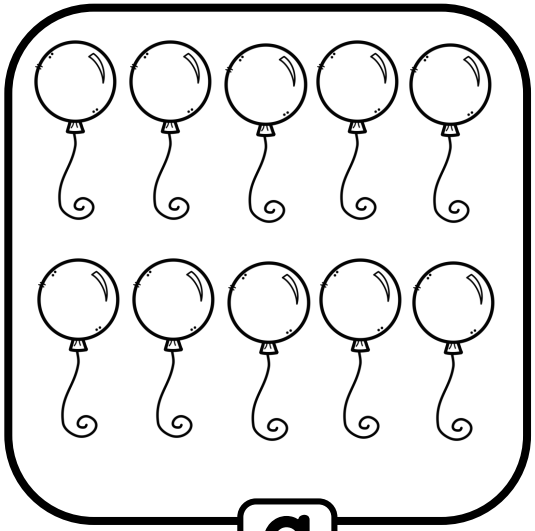

9

Quitar

Nuestros Recursos Digitales

Diseñó y elaboró Diana Monterrubio

5. Escucha o lee con atención y resuelve

*1.-

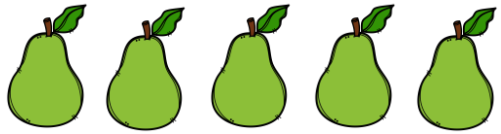

Tengo 5 peras y me como 2 ¿Cuántas me quedan?*

5 - 2 = ☐

*2.-

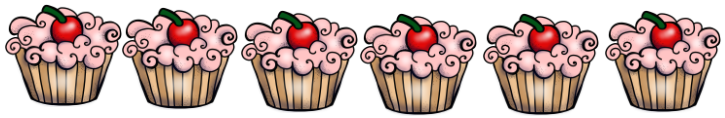

Hay 6 panqués y me como 2 ¿Cuántos quedan?*

6 - ☐ = ☐

*3.-

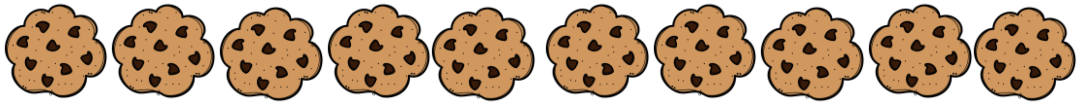

Tengo 10 galletas, si me como 3 ¿Cuántas me quedan?*

☐ - ☐ = ☐

*4.-

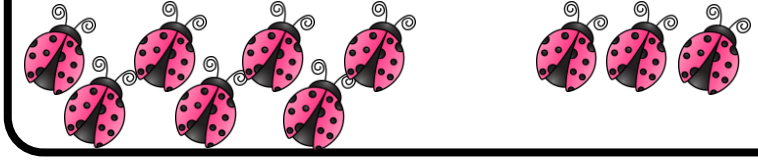

Tengo 7 catarinas y me encuentro 3 más ¿Cuántas tengo en total?*

☐ + ☐ = ☐

*5.-

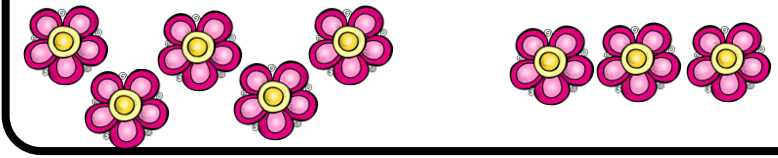

Tengo 5 flores y me regalan 3 más ¿Cuántas tengo ahora?*

☐ + ☐ = ☐

Problemas

Nuestros Recursos Digitales

Diseñó y elaboró Diana Monterrubio

5. Escucha o lee con atención y resuelve

*6.-

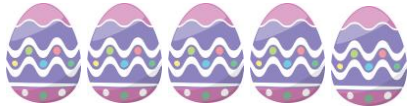

Hay 5 huevos y se rompen 2 ¿Cuántas me quedan?*

5 - 2 = ☐

*7.-

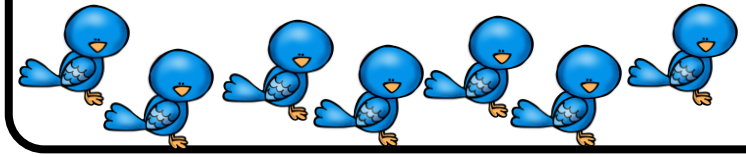

Hay 7 pajaritos y vuelan 3 ¿Cuántos quedan?*

7 - ☐ = ☐

*8.-

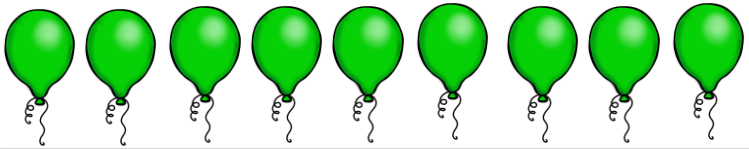

Tengo 9 globos y explotan 3 ¿Cuántas me quedan?*

☐ - ☐ = ☐

*9.-

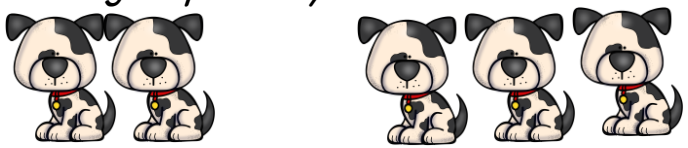

Tengo 2 perros y me encuentro 3 más ¿Cuántas tengo en total?*

☐ + ☐ = ☐

*10.-

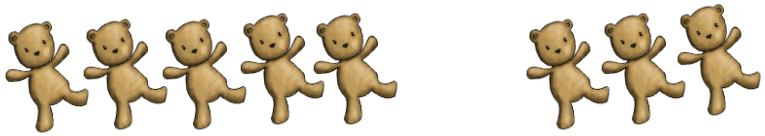

Tengo 5 osos y me regalan 3 más ¿Cuántas tengo ahora?*

☐ + ☐ = ☐

Problemas

Nuestros Recursos Digitales

Diseñó y elaboró Diana Monterrubio